Problema Mensual Preescolar

Monstruos

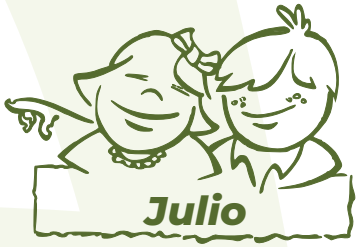

Descubre los monstruos iguales.

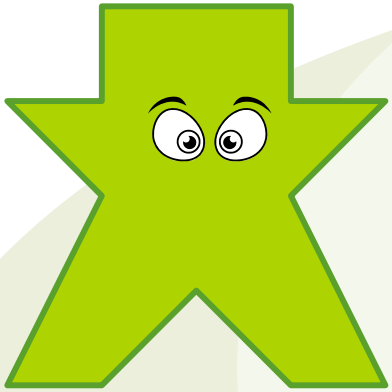

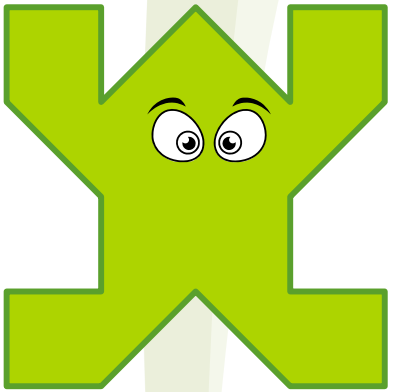

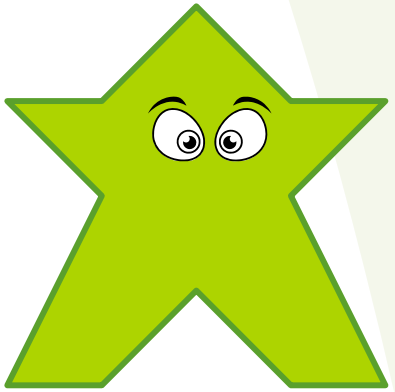

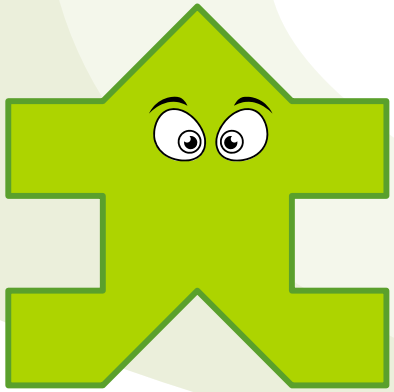

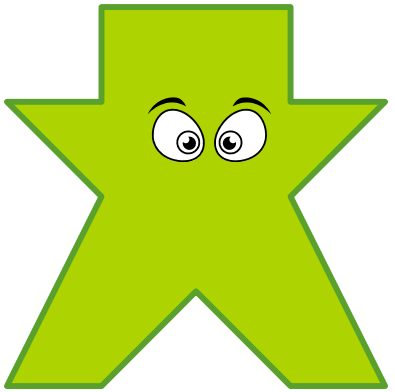

ColombiaAprendiendo
Proyecto Matemática Recreativa

2024

Problema Mensual Primaria

Haciendo Fila

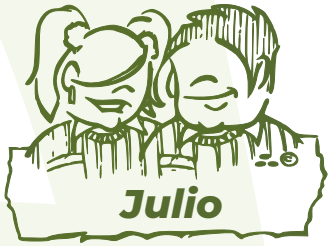

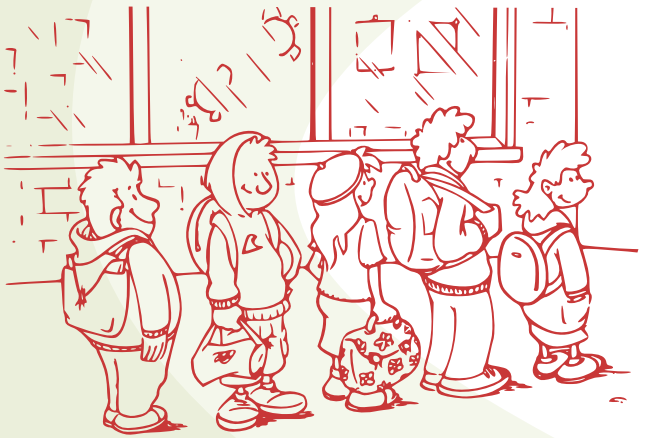

Ha acabado de sonar el timbre para recreo y muchos niños han salido corriendo a hacer fila para comprar en la tienda escolar.

Matilde examina la fila y afirma:

“Delante de mí hay el doble de niños que detrás de mí. Yo ocupo el puesto 11 en la fila. ”

¿Cuántos niños están haciendo la fila?

ColombiaAprendiendo
Proyecto Matemática Recreativa
2024

Problema Mensual Secundaria

Baricentros

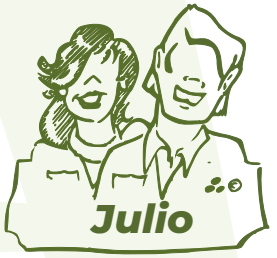

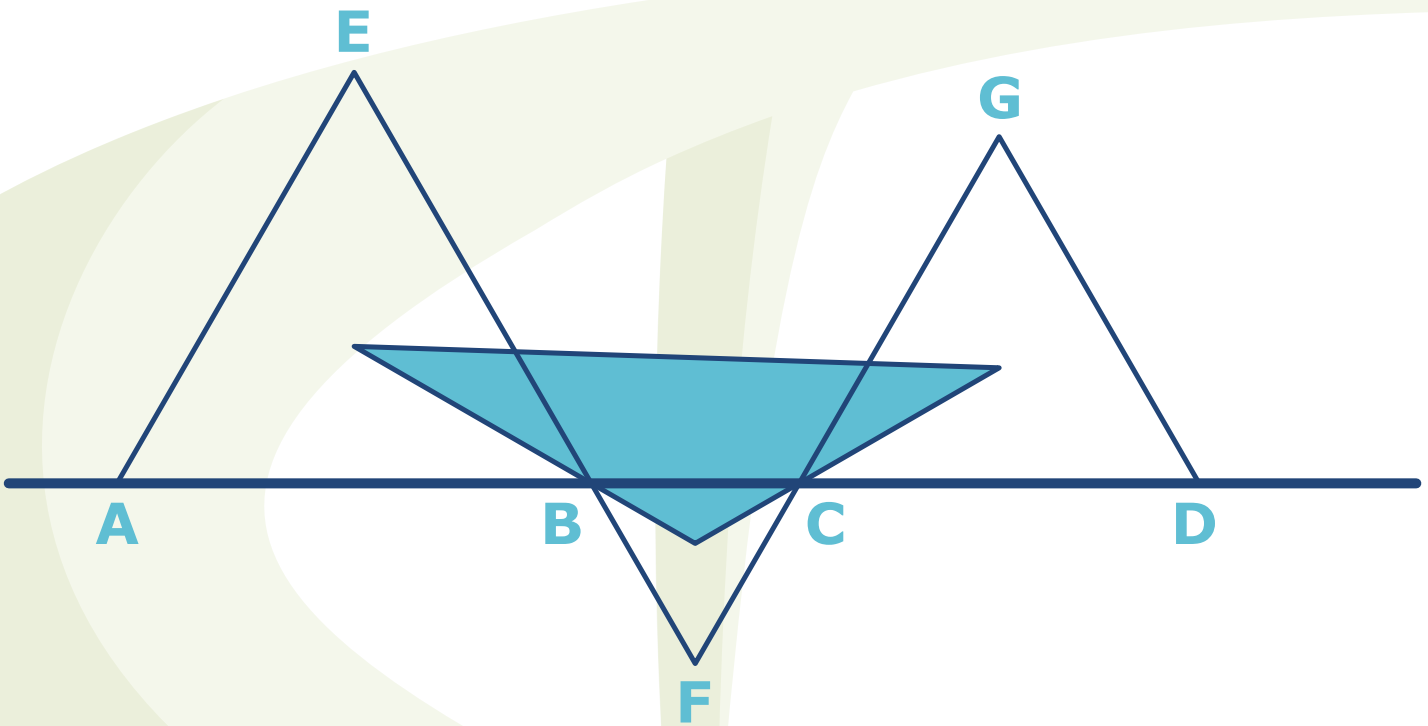

Calcule el área del triángulo formado al unir los baricentros de los triángulos equiláteros Δ**ABE**, Δ**BFC** y Δ**CDG** en función de las longitudes de **AB** , **BC** y **CD**.

ColombiaAprendiendo
Proyecto Matemática Recreativa

2024