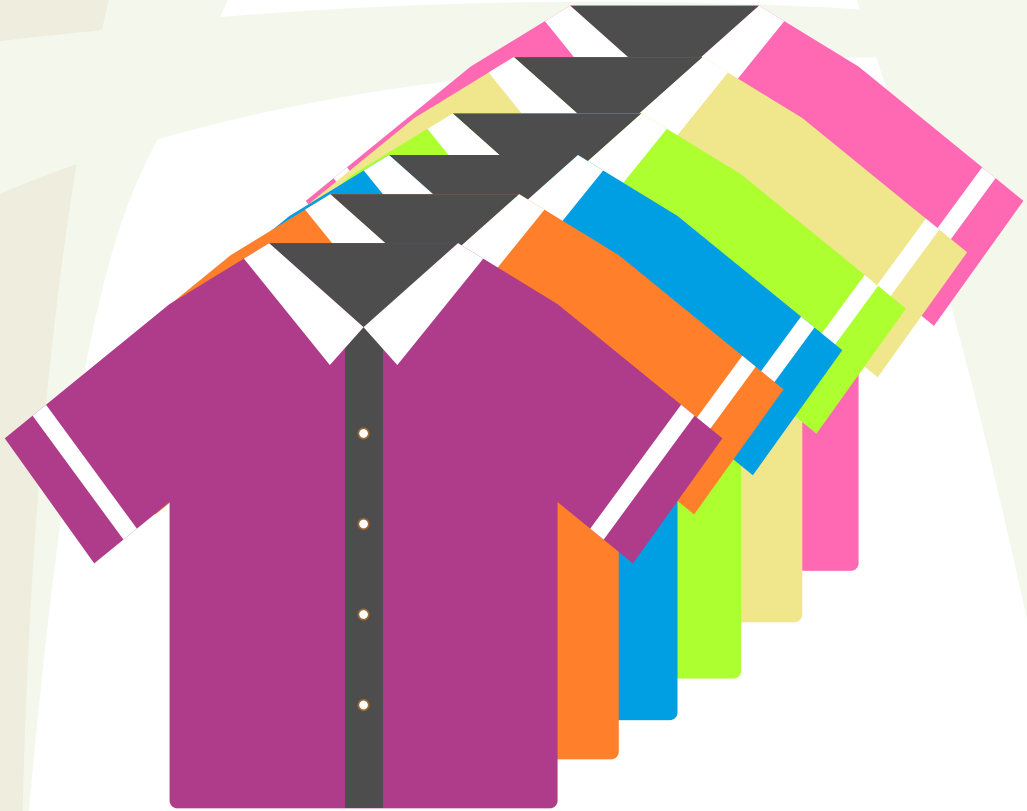

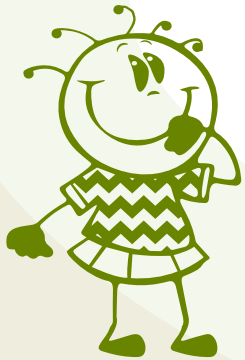

Cada blusa que usa Vicky tiene cuatro botones.

¿Cuántos botones hay en total en las seis blusas que tiene Vicky?

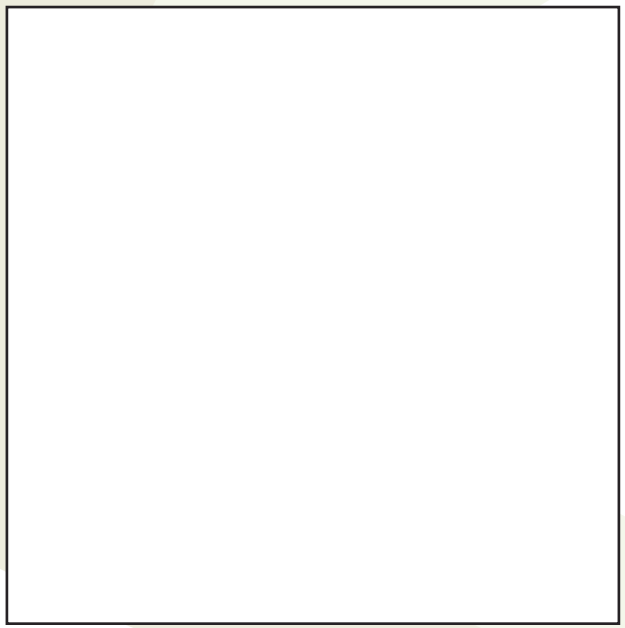

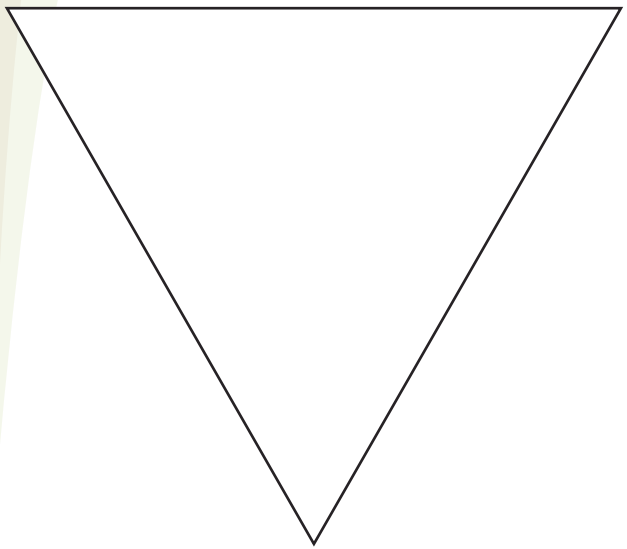

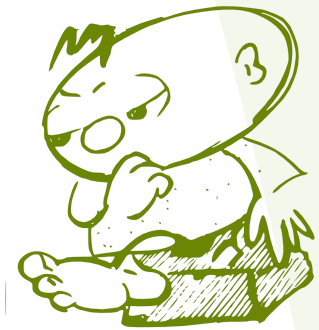

Estas son dos de las caras de un sólido.
¿Cuál puede ser el sólido?
¡Explica!

Vicente forma palabras tomando letras del arreglo y las codifica con sus coordenadas.

	a	b	c	d
4	C	G	T	I
3	O	L	B	R
2	F	A	M	E
1	N	D	U	P

Por ejemplo el código para la palabra **GATO** es: ***b4-b2-c4-a3***.

Forma por lo menos otras cinco palabras y escribe su código.

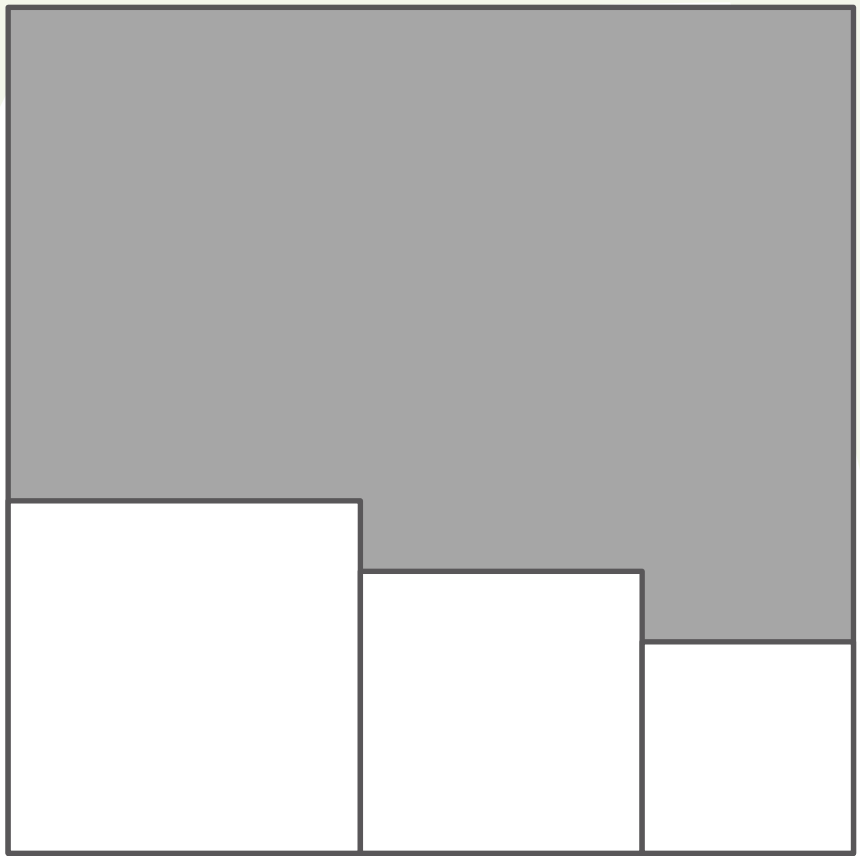

Tres cuadrados de áreas **25 dm²**, **16 dm²** y **9 dm²** se encuentran en el interior de otro cuadrado, como se muestra.

Determina el área sombreada.

Los cuadrados tienen lado
1 cm, **2 cm** y **3 cm** respectivamente.

Determina el área sombreada.

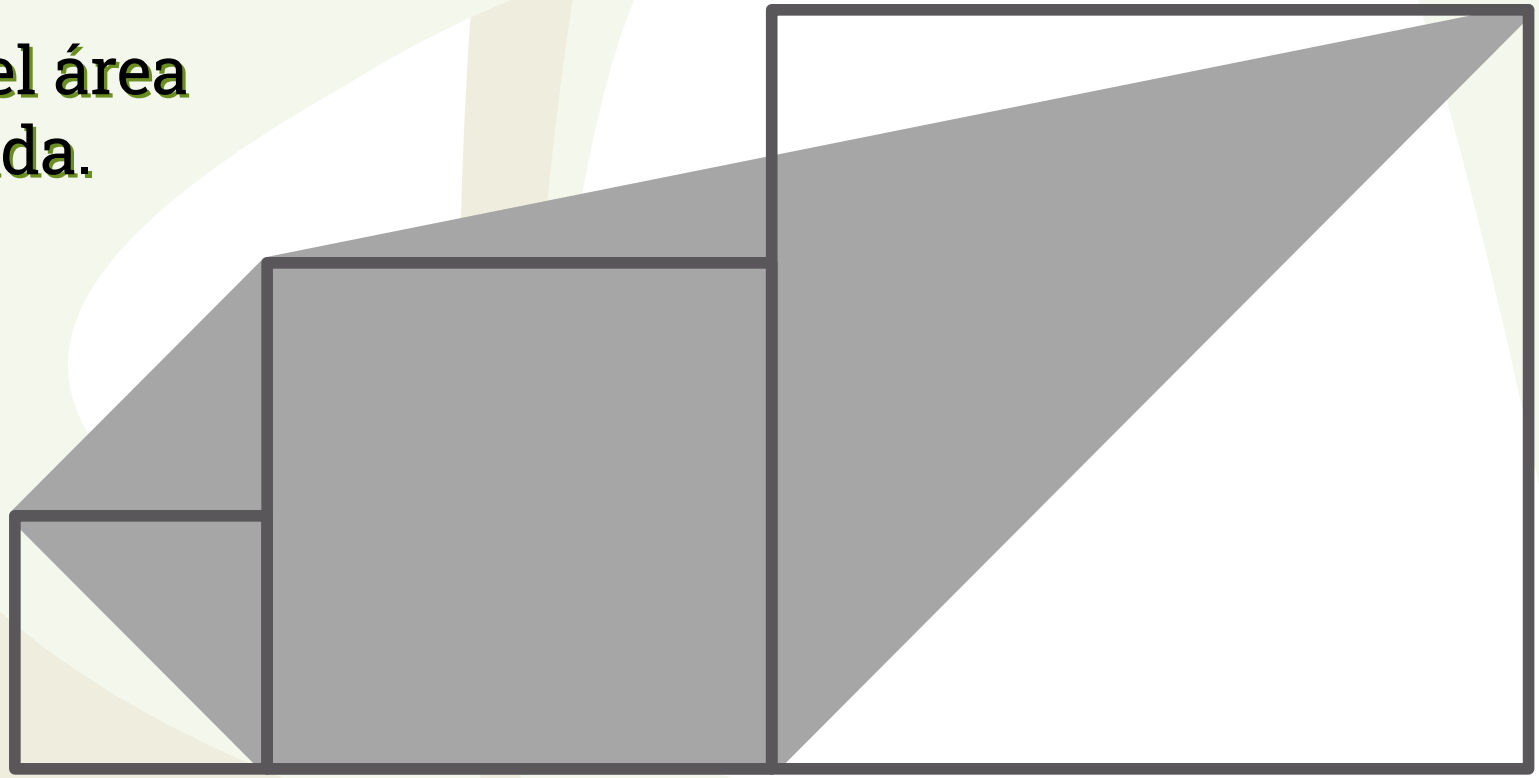

De izquierda a derecha los cuadrados de la figura tienen lado **2**, **3** y **1**.

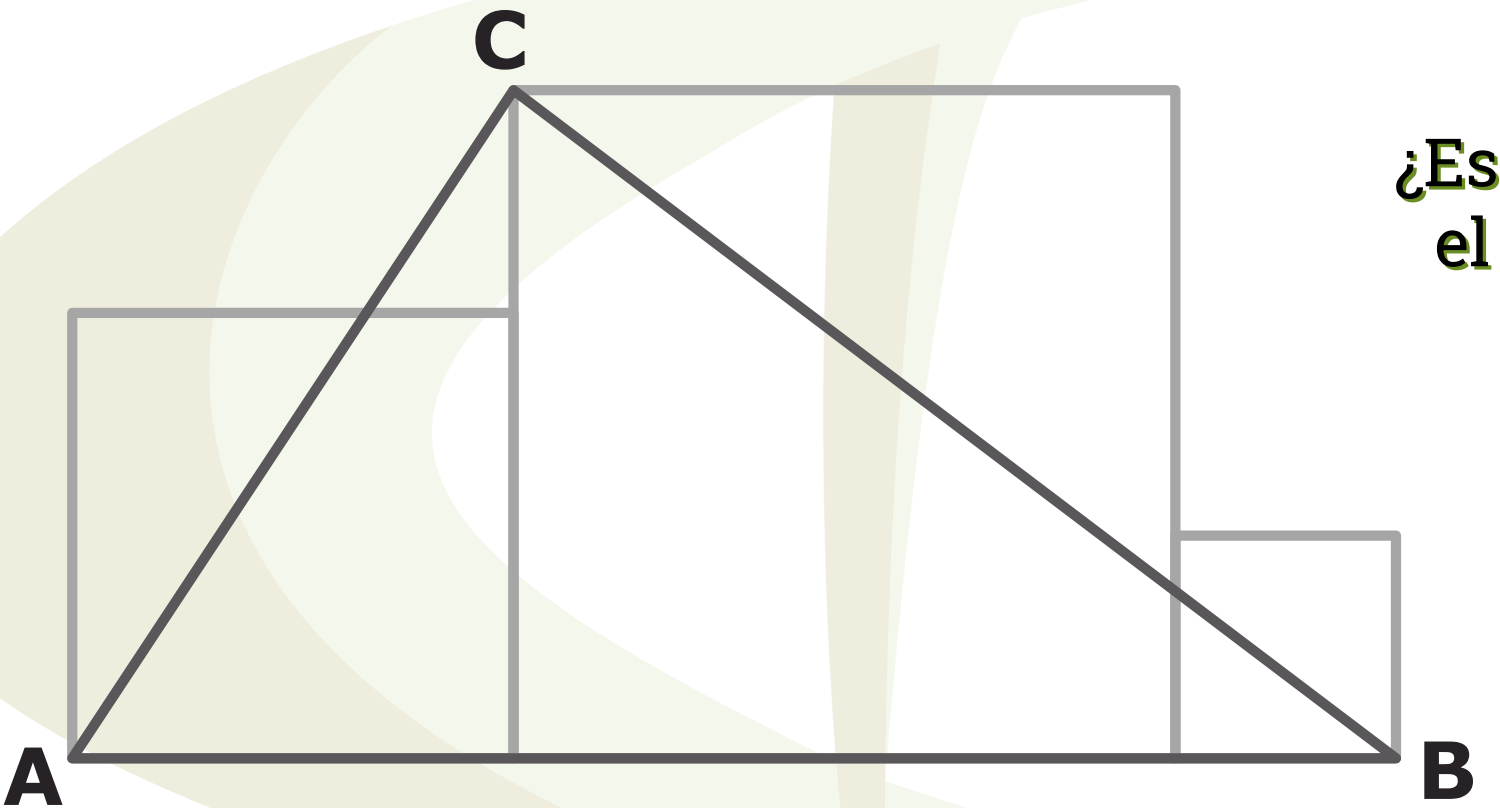

¿Es rectángulo el triángulo Δ**ABC**?

ABCD trapecio rectángulo.

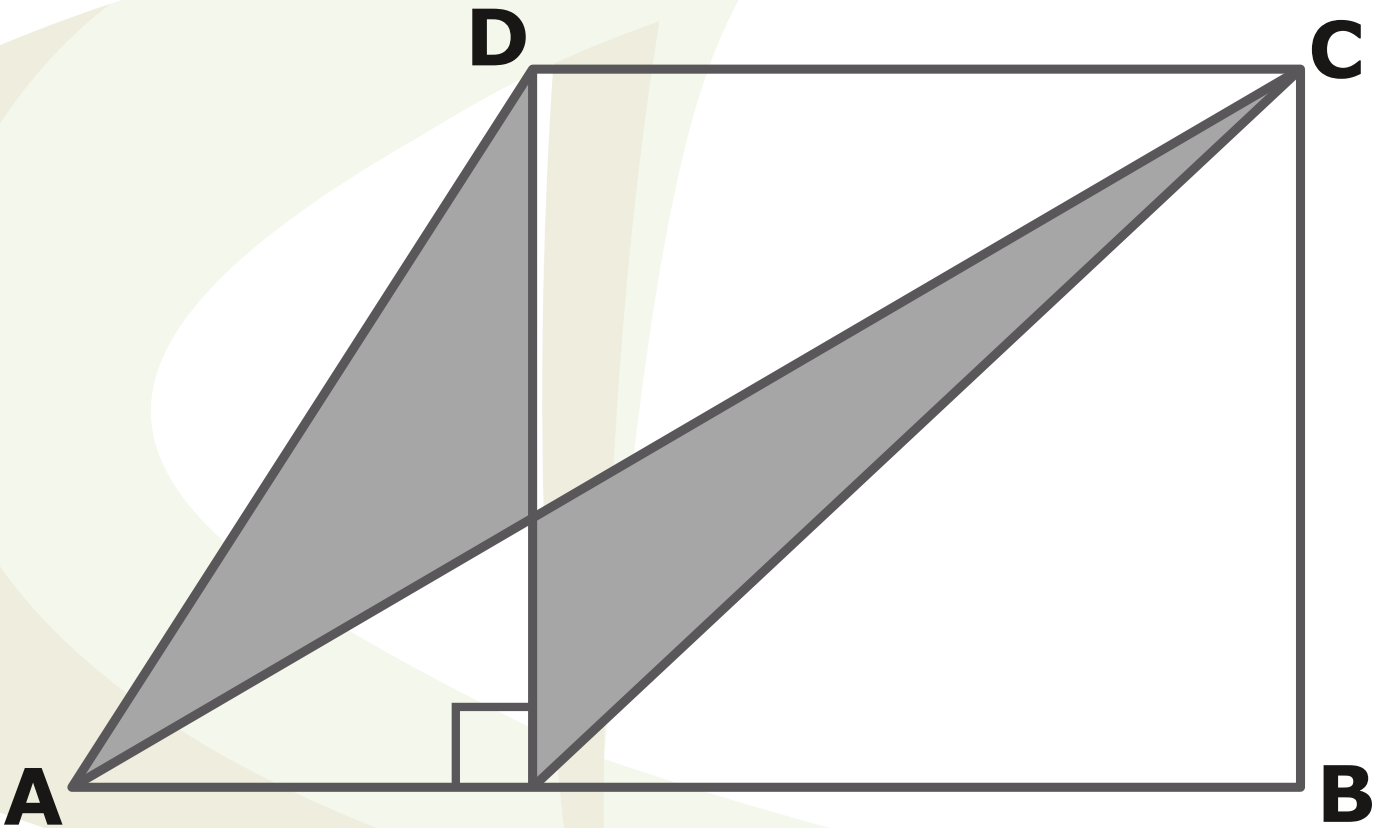

Compare las áreas de los dos triángulos sombreados.